Write each missing number.

1				5					10
11				15					20
21				25					30
31				35					40
41				45					50
51				55					60
61				65					70
71				75					80
81				85					90
91				95					100

Copyright © 2015 www.worksheetfun.com All rights reserved